Name: _____ Datum: _____ Klasse: _____

… und wie viele sind das?

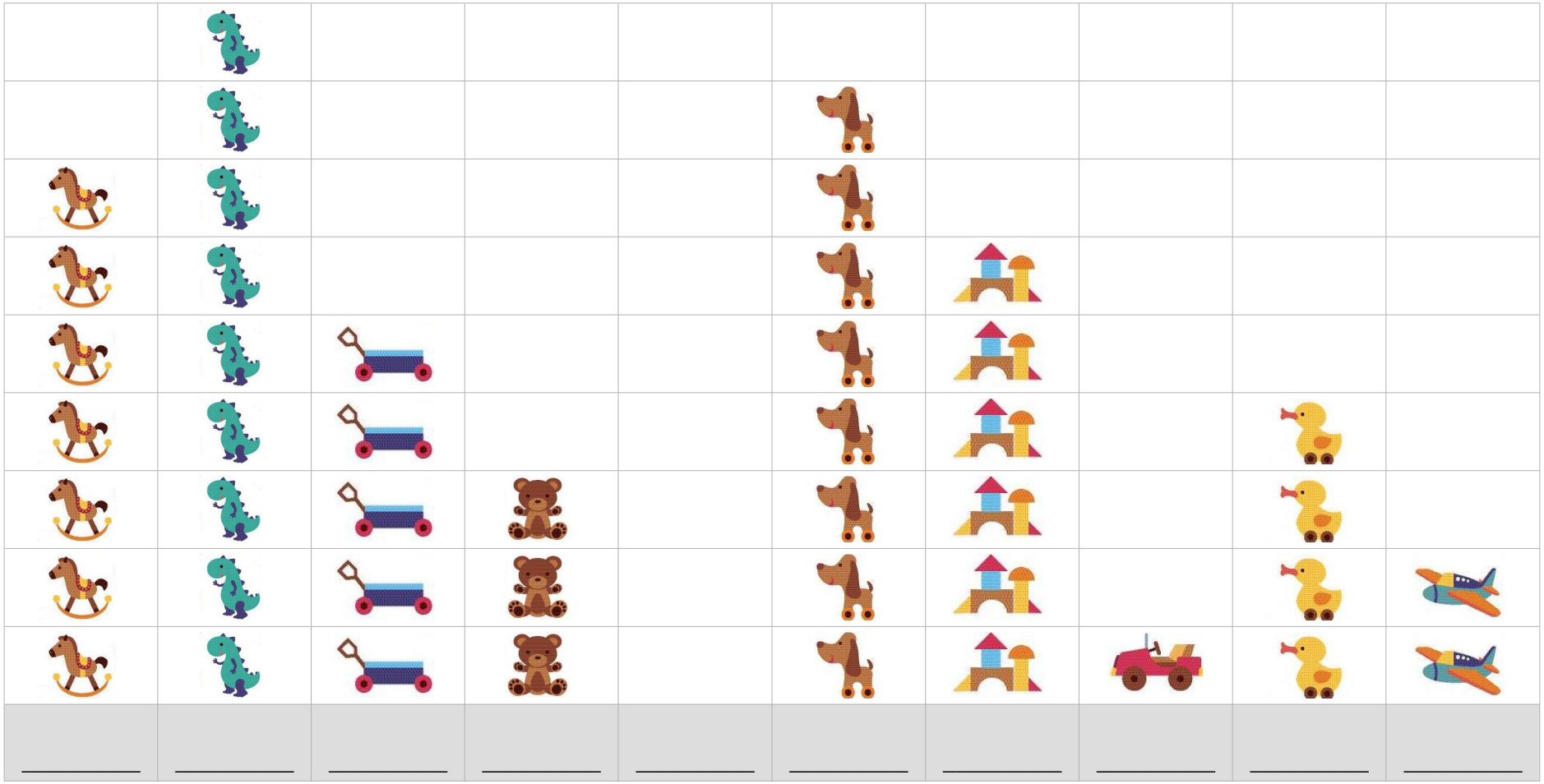

_____	_____	_____	_____	_____	_____	_____	_____	_____	_____

Du kannst ähnliche Aufgaben auch online bearbeiten; www.hamsterkiste-mathe.de

© Hamsterkiste Verlag – Verwendung im Unterricht nur mit einer gültigen Lizenz